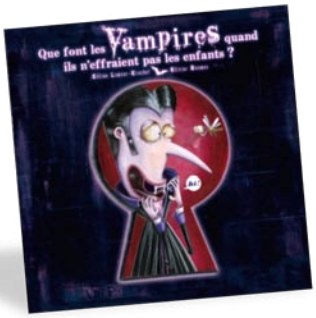

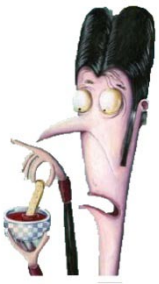

Compte les vampires et **écris** le résultat.

Prénom : ……

Domaine d'apprentissage :
Découvrir le monde: nombres et quantités.

1 2 3 4 5

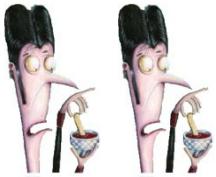	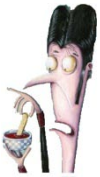	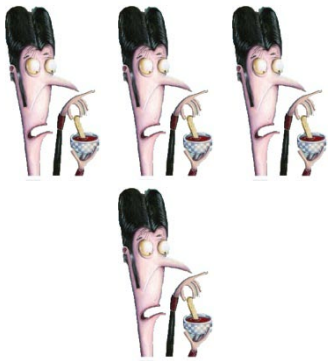

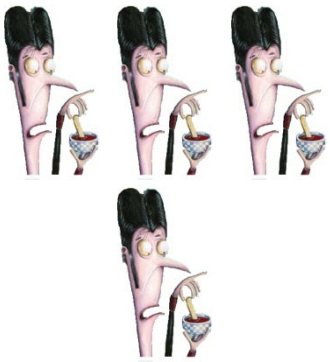	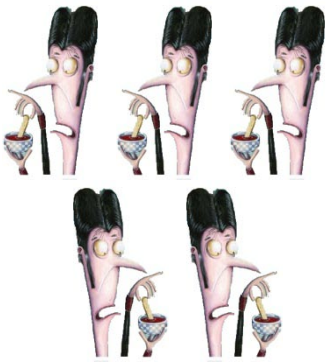	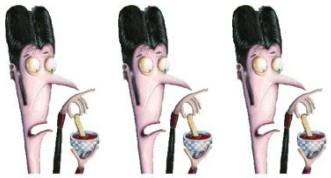

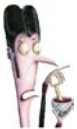

Fiche réalisée par Céline Lamour-Crochet, illustrations : Olivier Daumas, avec l'aimable autorisation des éditions Bilboquet.